Welche der Bilder sind um 90° nach rechts gedreht? Kreise sie ein.

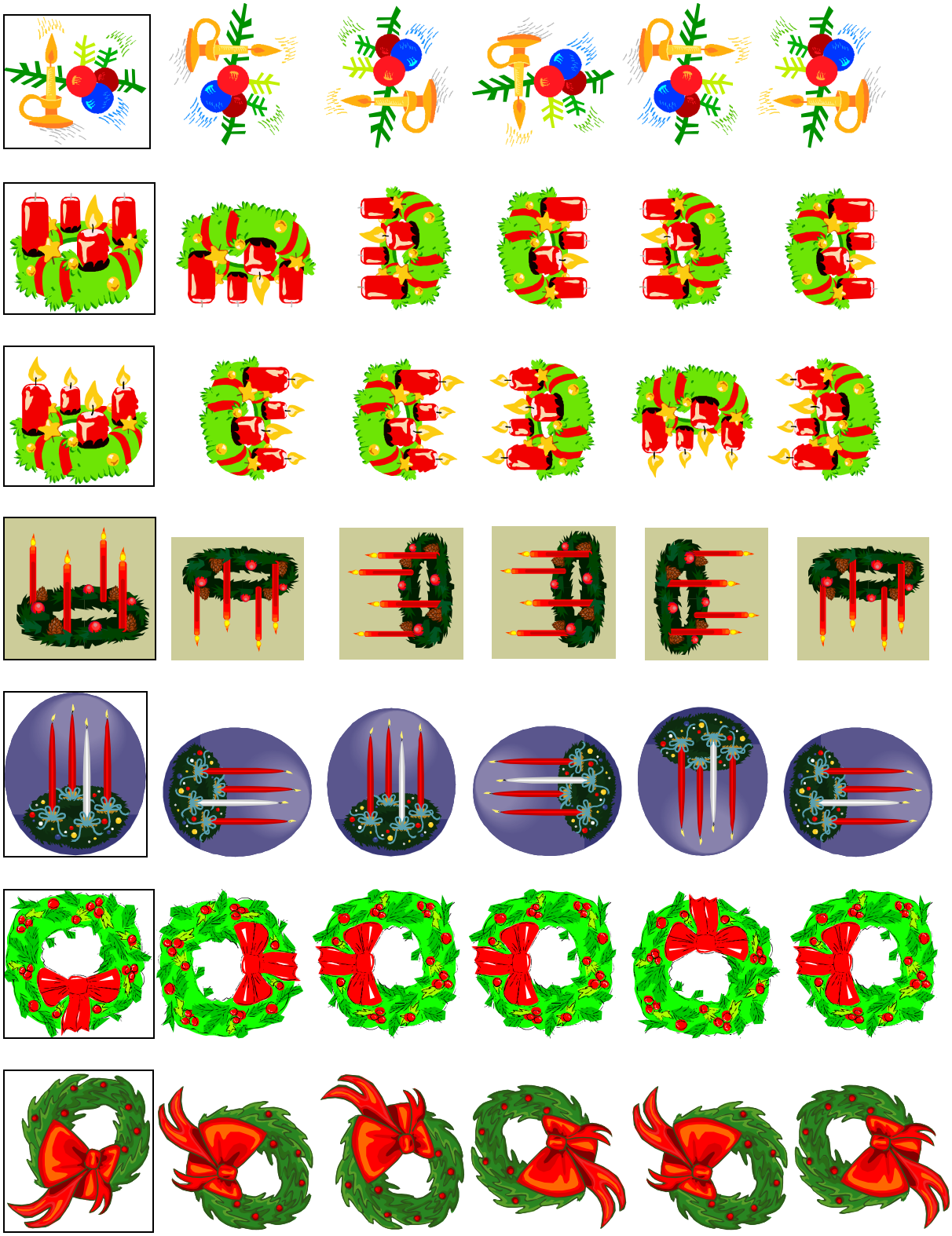

© Mag. Christina Cech, Dezember 2008

Welche der Bilder sind um 90° nach links gedreht? Kreise sie ein.

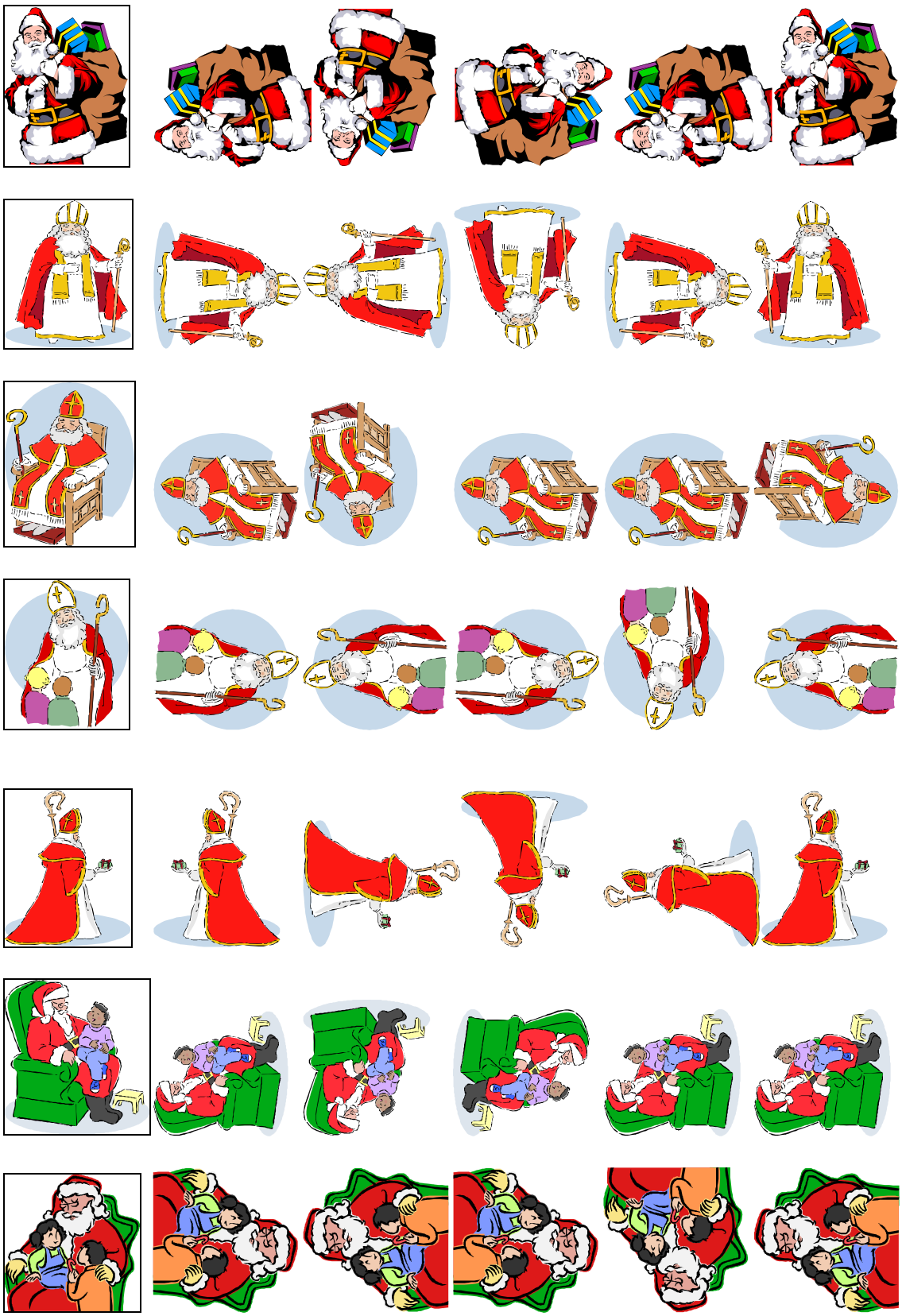

© Mag. Christina Cech, Dezember 2008

Welche der Bilder sind um 90° nach links gedreht? Kreise sie ein.

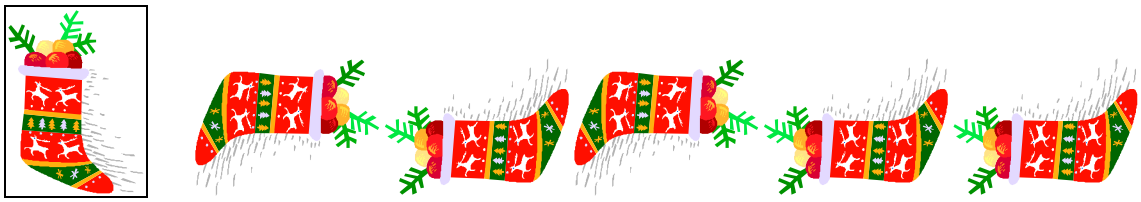

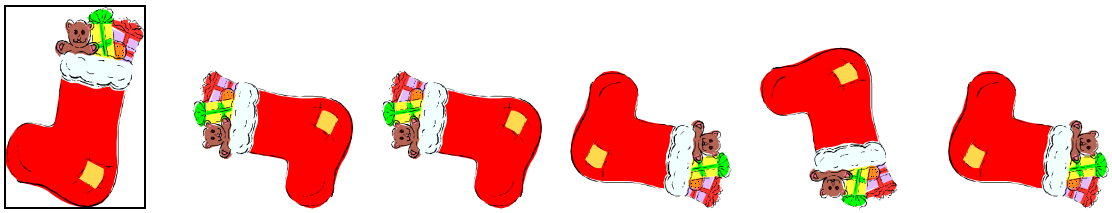

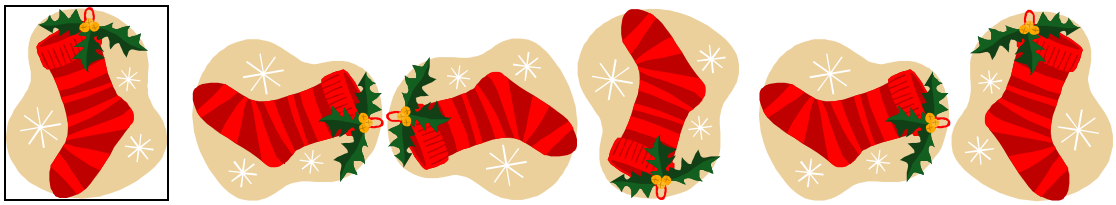

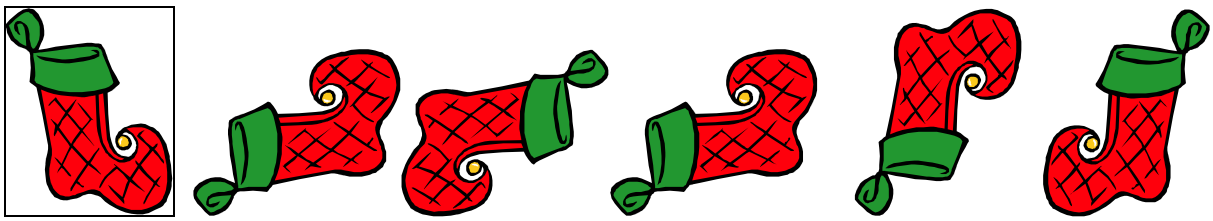

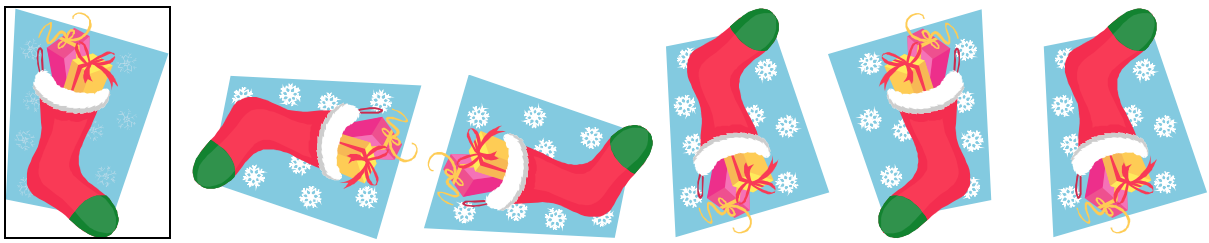

© Mag. Christina Cech, Dezember 2008